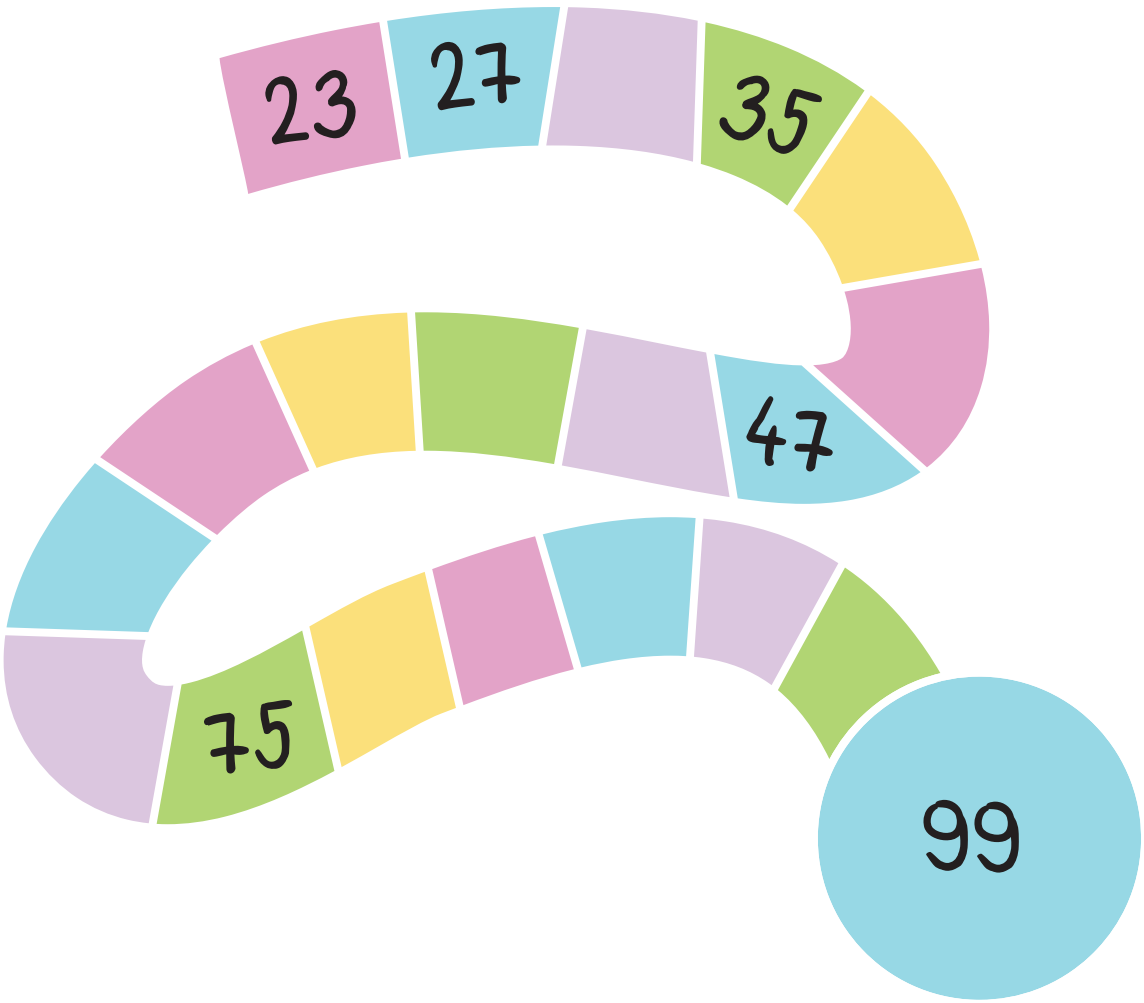

★ გააგრძელე მიმდევრობა. ★

★ რა რიცხვი იმალება ხილის ქვეშ? ★

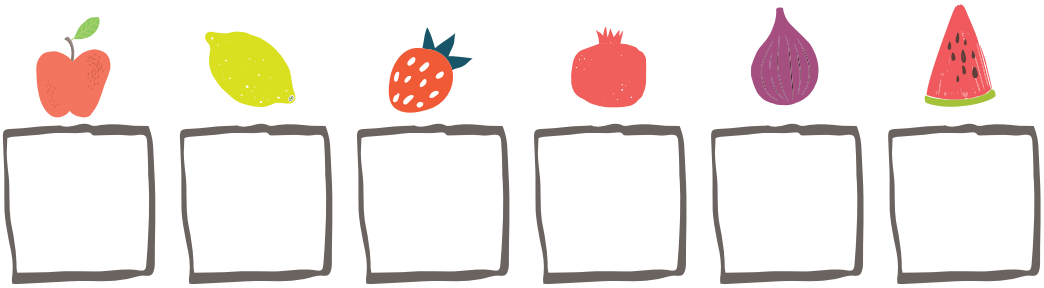

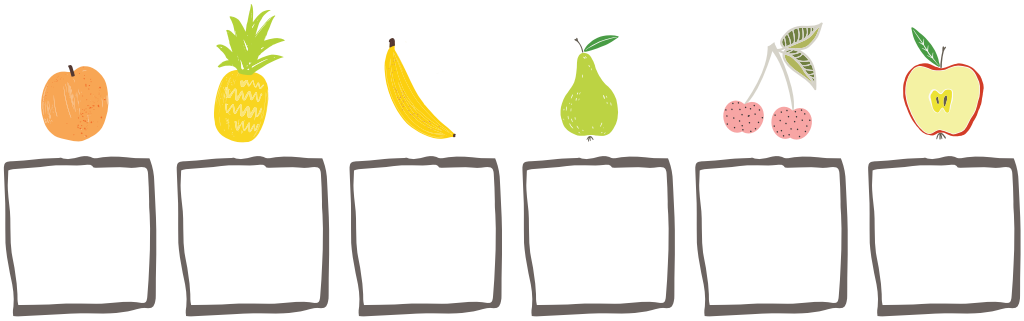

5	10		20			35
	45				65	
	80					

★ ითამაშე დომინო. ★

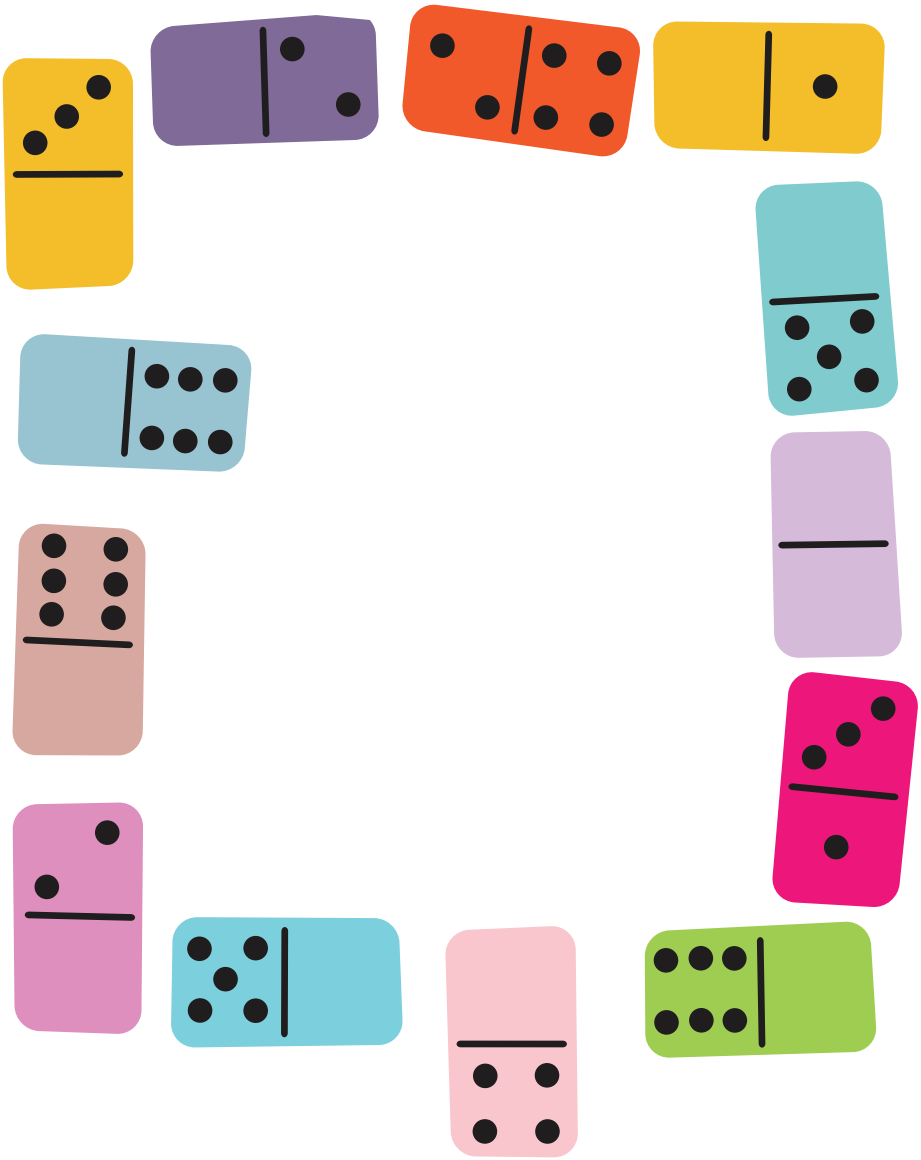

მინიშნება: დომინოს პრინციპის თანახმად, ერთმანეთის გვერდიგვერდ ერთნაირი რაოდენობის წერტილები უნდა მოხვდეს.

მეტია თუ ნაკლებია?

მითითება: გამოიყენე 1-დან 9-ის ჩათვლით ყველა ციფრი ისე, რომ არ გაიმეორო.

5	<	6	<	
<		>		>
8	>		<	4
<		>		>
	>	2	>	

გამოიცანი დამალული რიცხვები.

დავალება 1

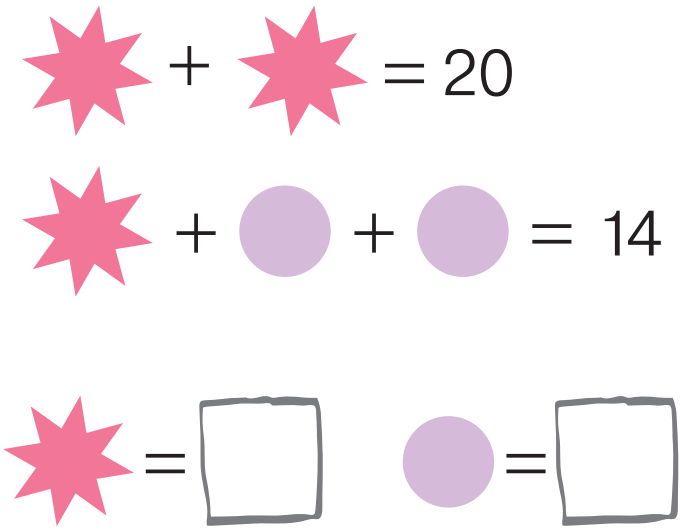

დავალება 2

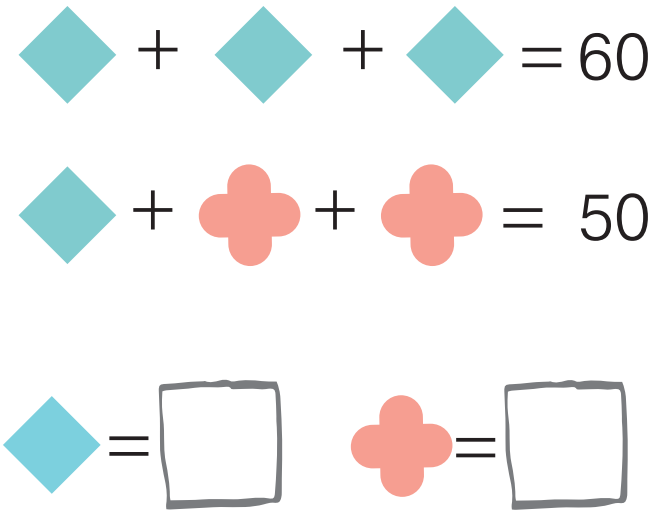

დავალება 3

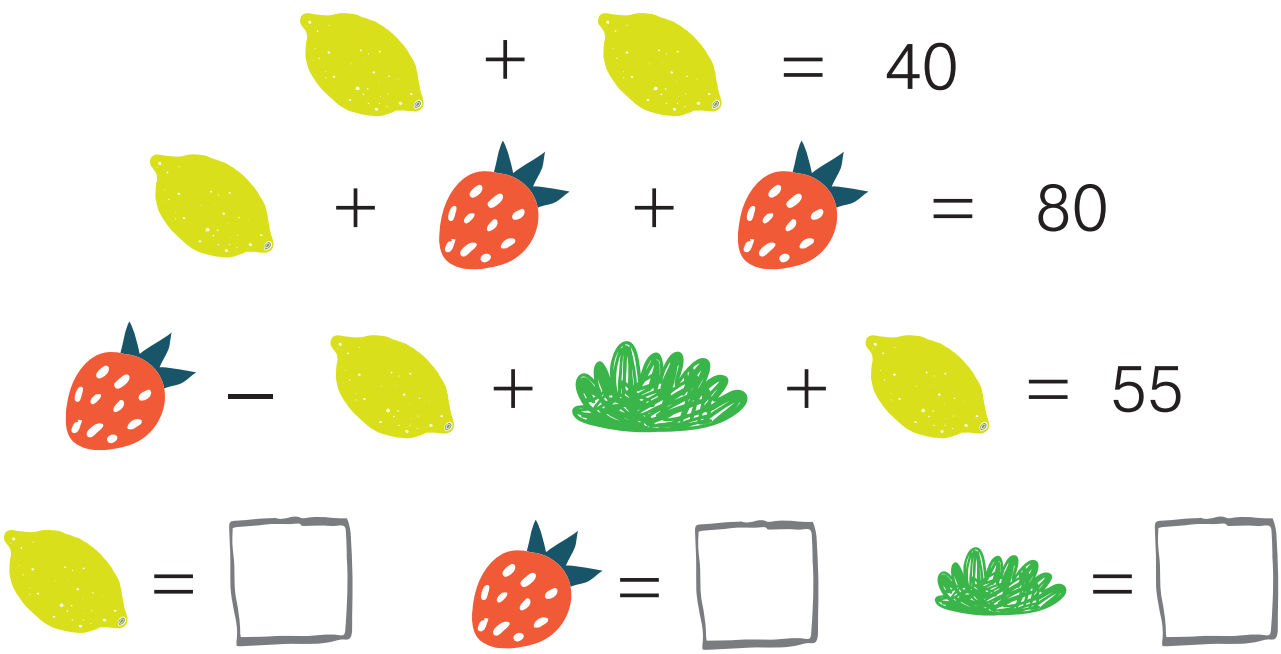

შეავსე გამოტოვებული უჯრები.

17	+	15	=	
+		+		+
11	+	14	=	
=		=		=
	+		=	57

35	+		=	37
+		–		+
	–	1	=	
=		=		=
48	+		=	

შეკრიბე.

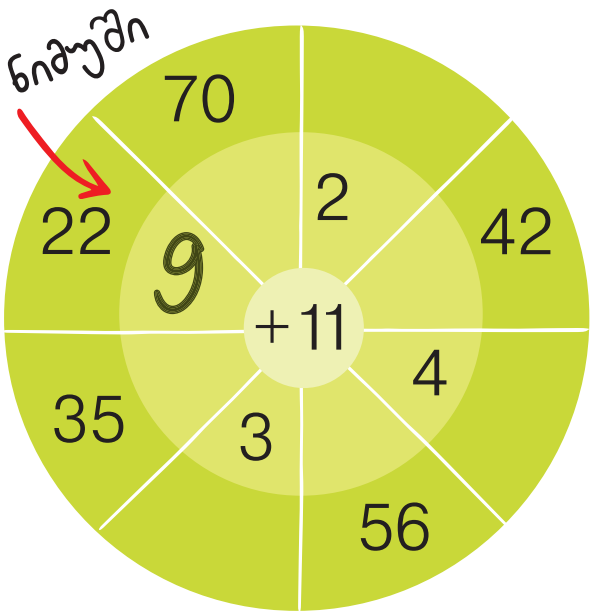

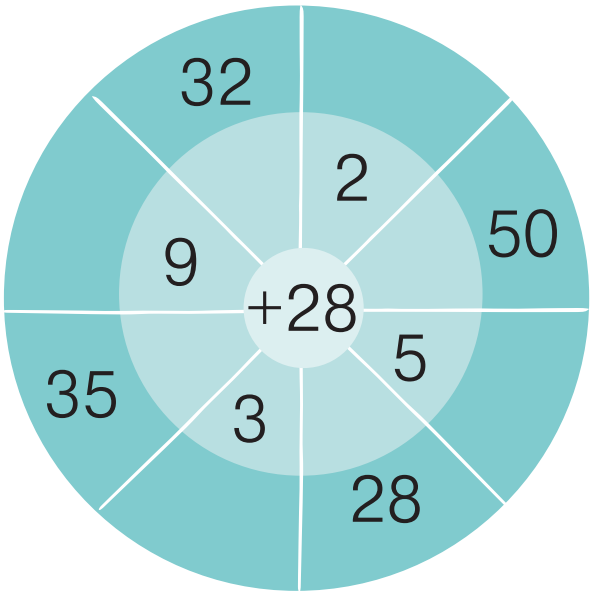

ნიმუში
70
2
42
4
56
3
35
22
9
+11

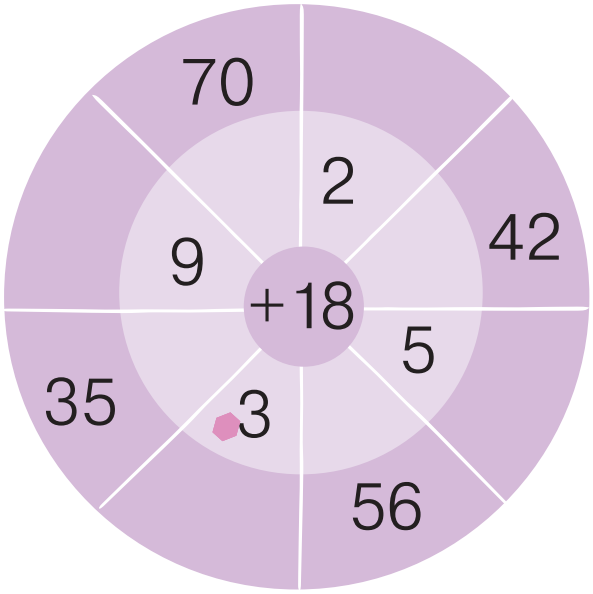

32
2
50
5
28
3
35
9
+28

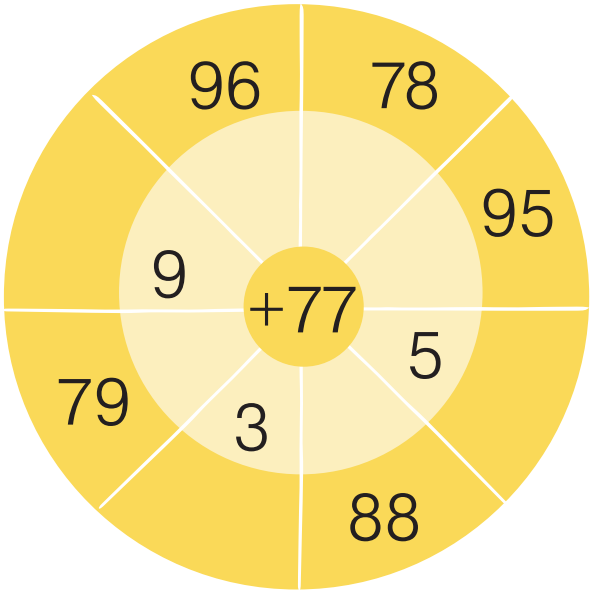

70
2
42
5
56
3
35
9
+18

96
78
95
5
88
3
79
9
+77

სახლებს სწორად შეურჩიე სახურავი.

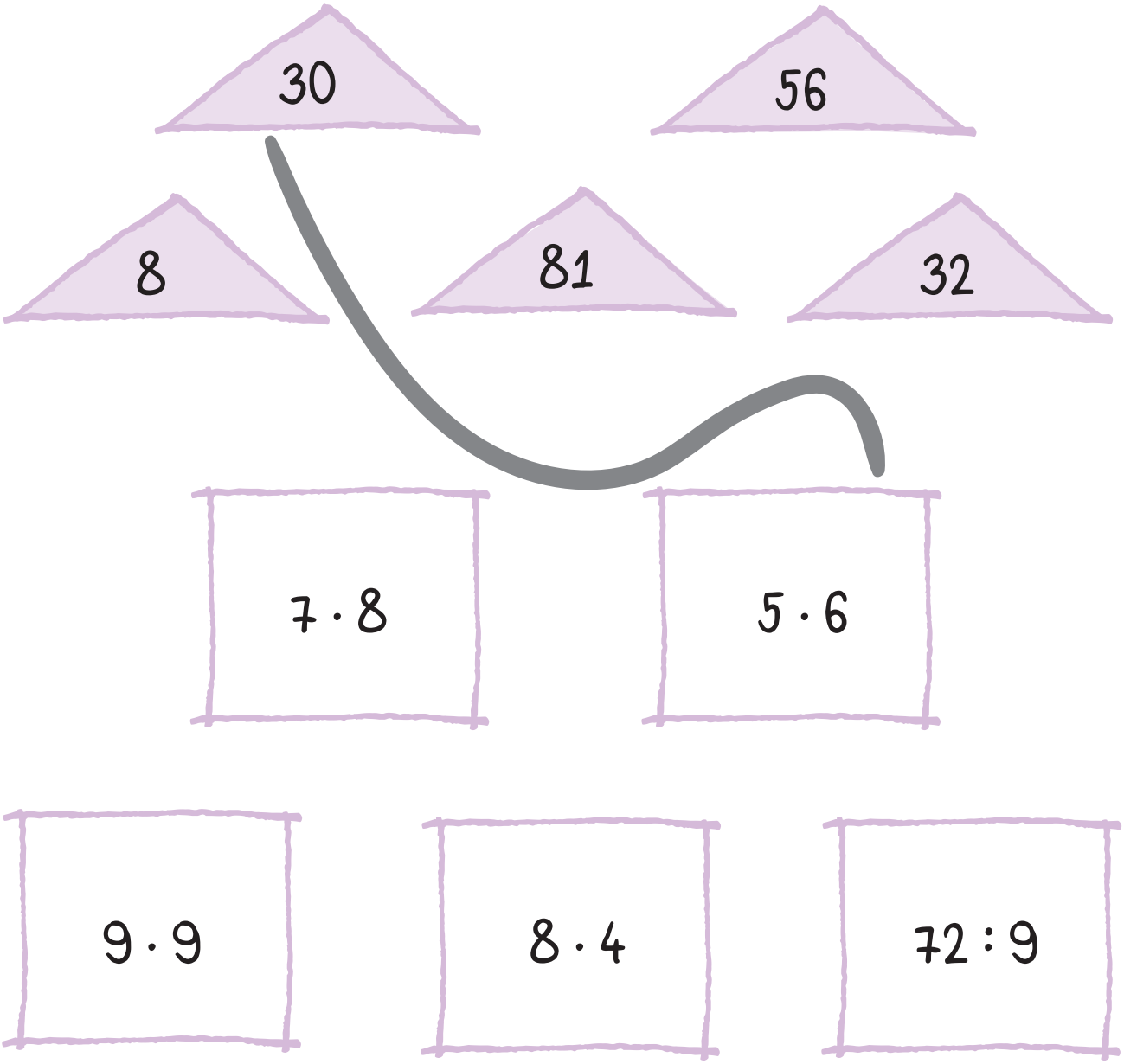

★ შეკრიბე რიცხვები და ააგე პირამიდა. ★

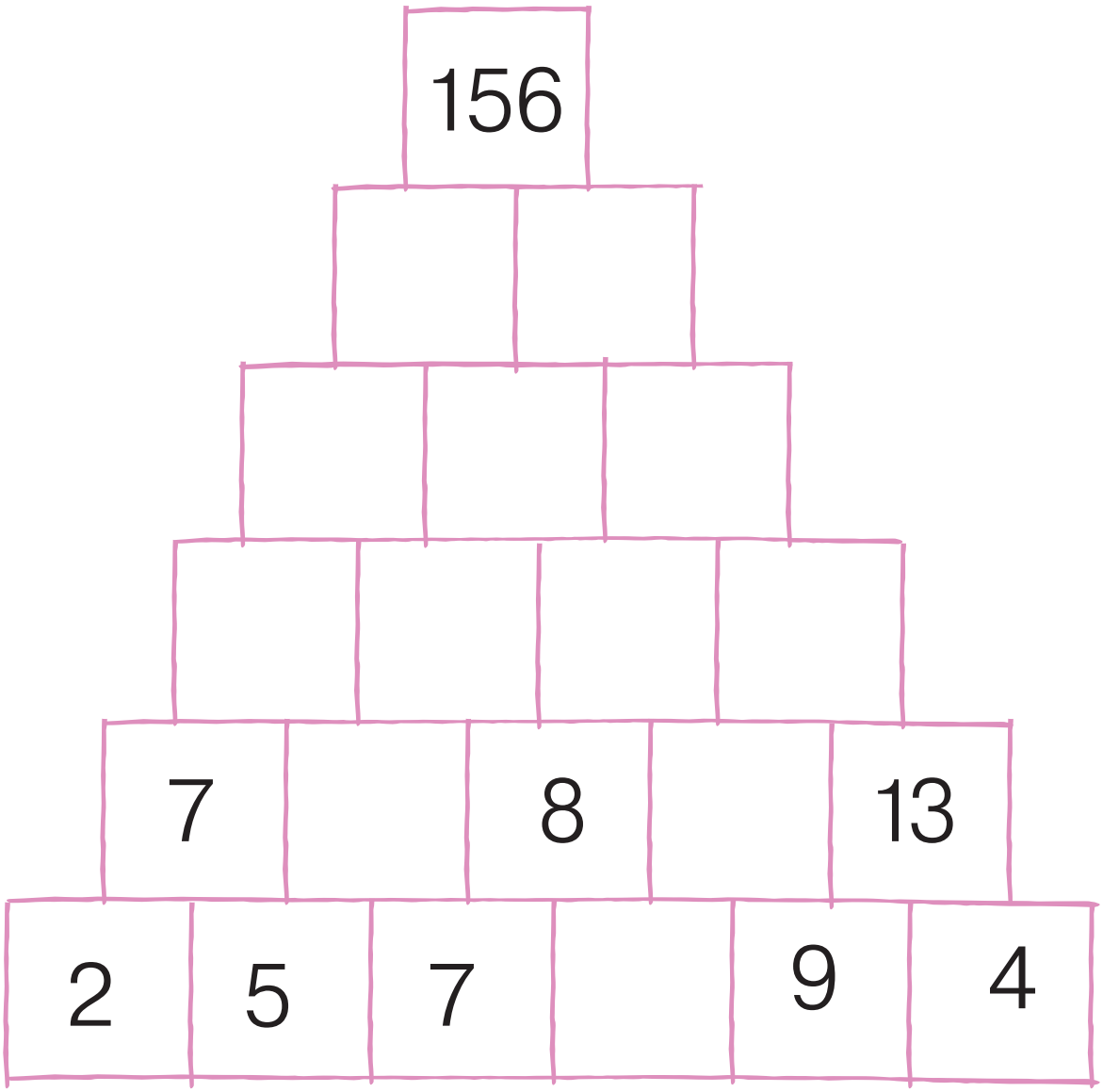

დათვალე გეომეტრიული ფიგურები.

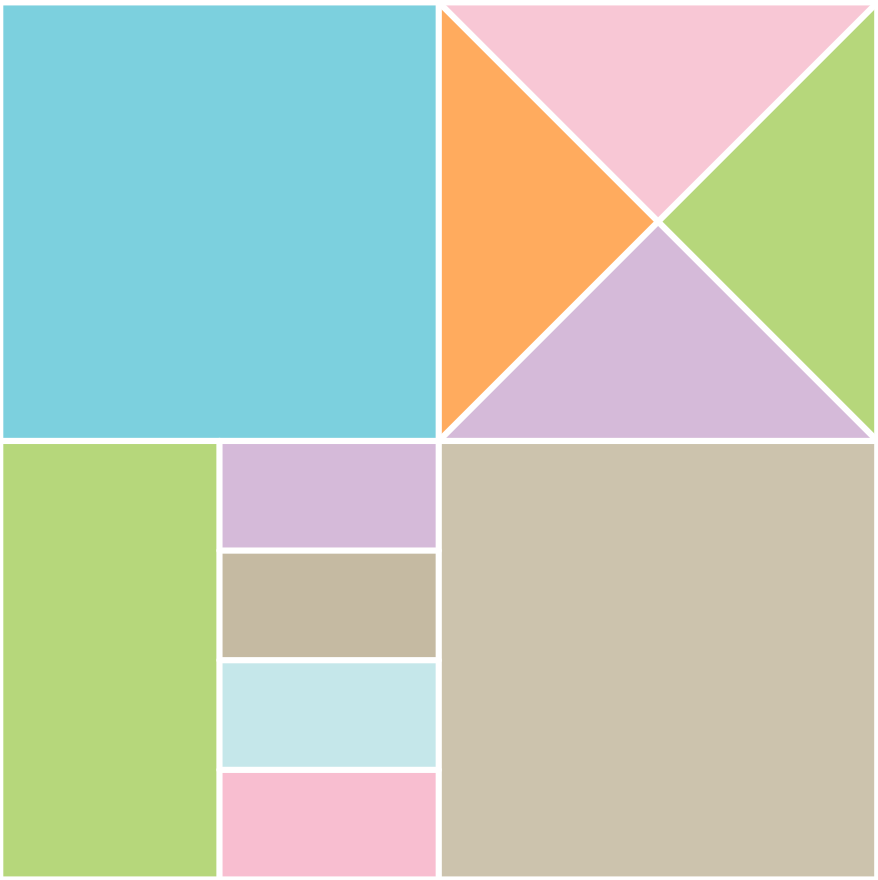

მართკუთხედი

სამკუთხედი

კვადრატი